Mathématiques

SN5

Situation d'application

DEUX PARABOLES

Cahier de l'élève

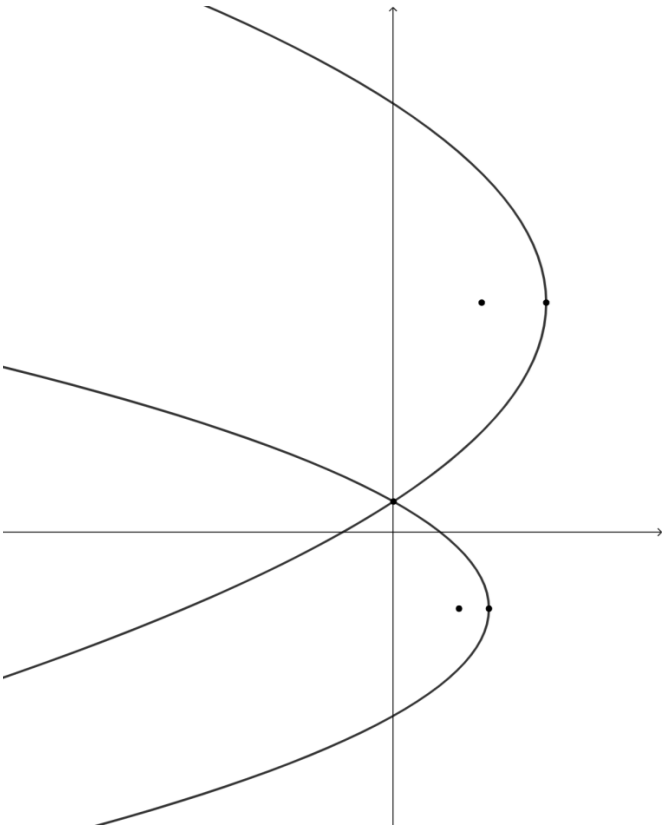

Document élaboré par Jean-Michel Panet

DEUX PARABOLES

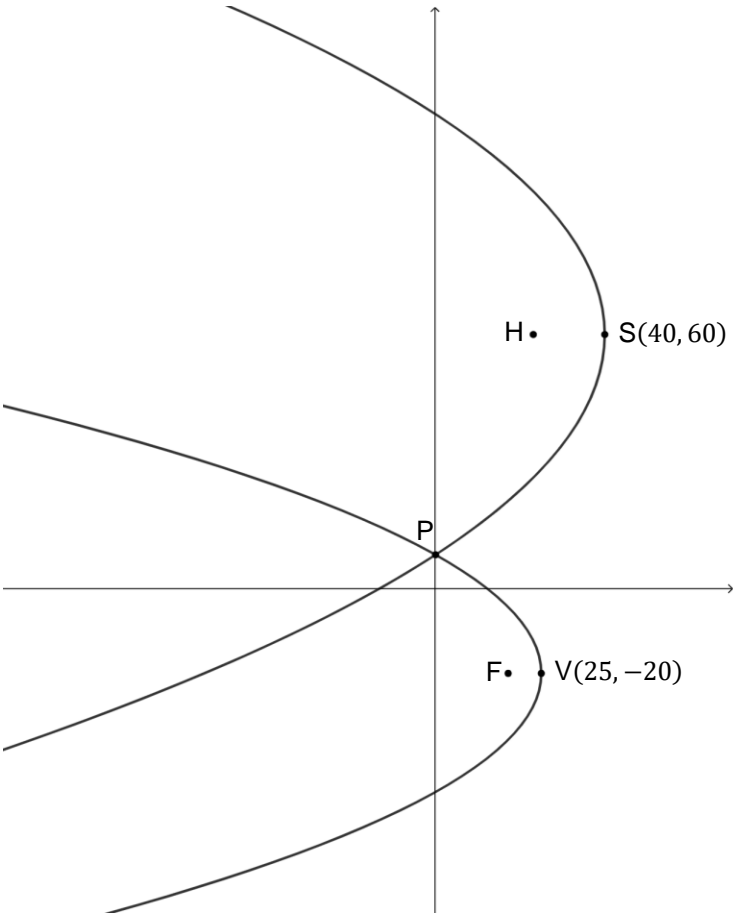

Considérons les deux paraboles représentées ci-dessous dans le plan cartésien.

- Le point H est le foyer de la parabole de sommet S.
- Le point $\mathrm{F}(17{,}16\,,\ -20)$ est le foyer de la parabole de sommet V.
- Le point P est à la fois un point de la parabole de sommet S, un point de la parabole de sommet V et un des points de l'axe des y.

Quelles sont les coordonnées du point H?

Laissez des traces de votre démarche.

Les coordonnées du point H sont H(_____ , _____).